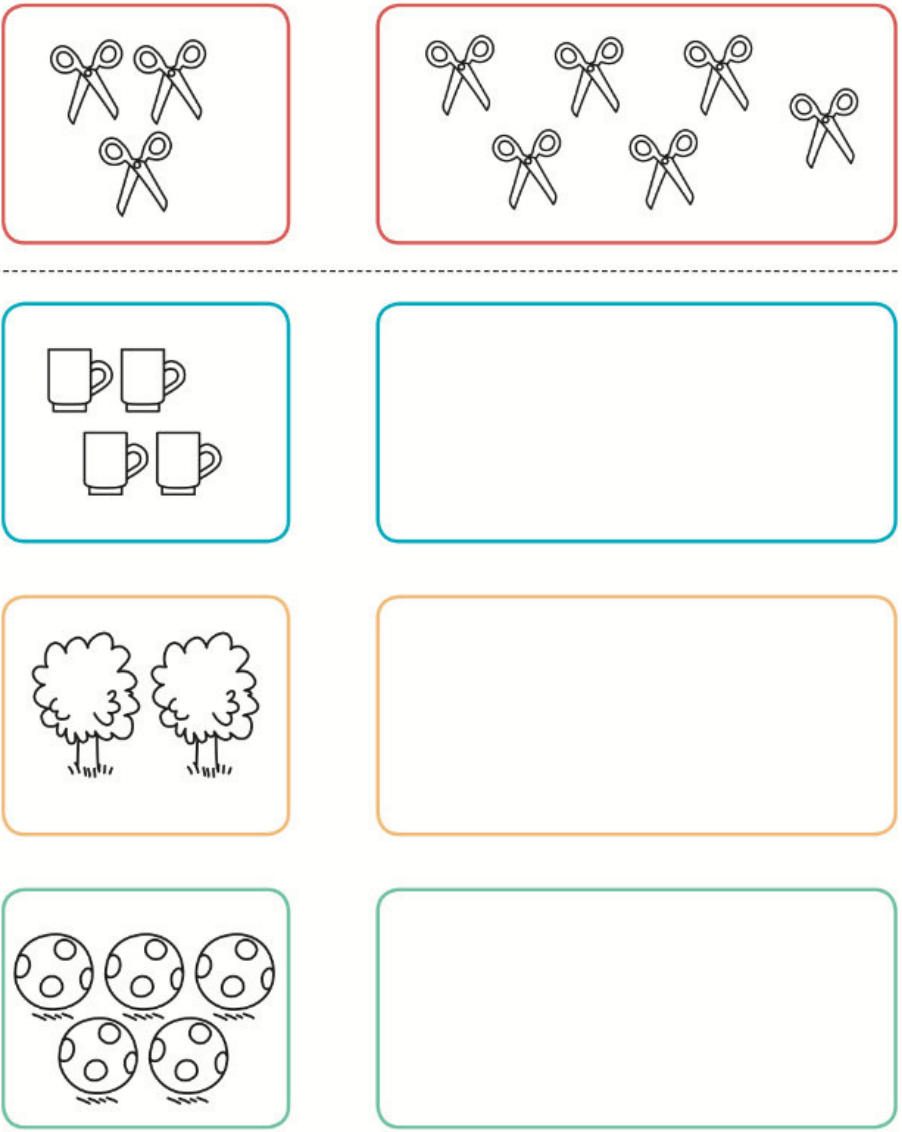

Spočítej, kolik předmětů je v každém rámečku.
Poté do prázdných rámečků nakresli jednou tolik předmětů,
než je v rámečku na levé straně.

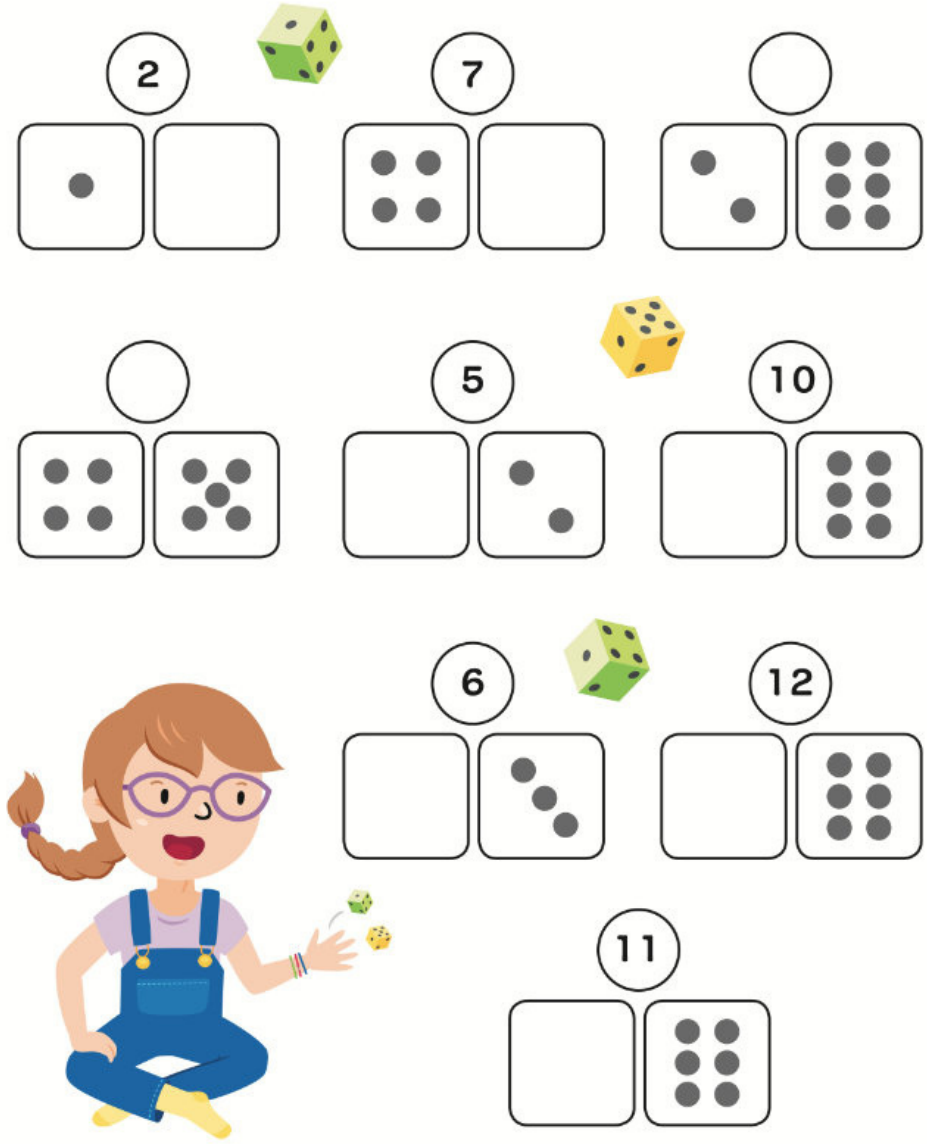

S kostkami je zábava!
Podle čísla nad kostkami dokresli na prázdnou kostku chybějící tečky,
nebo zapiš do kolečka výsledek součtu teček na daných kostkách.

SVOJTKA&Co.
NAKLADATELSTVÍ